Wo kommt der BeeBot an? - Aufgabe 1

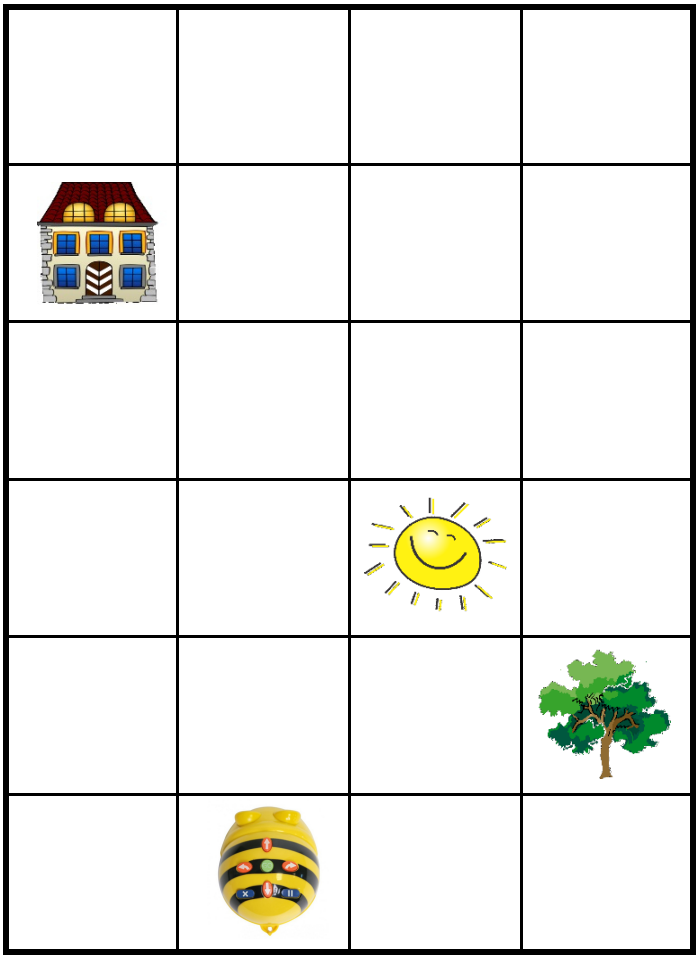

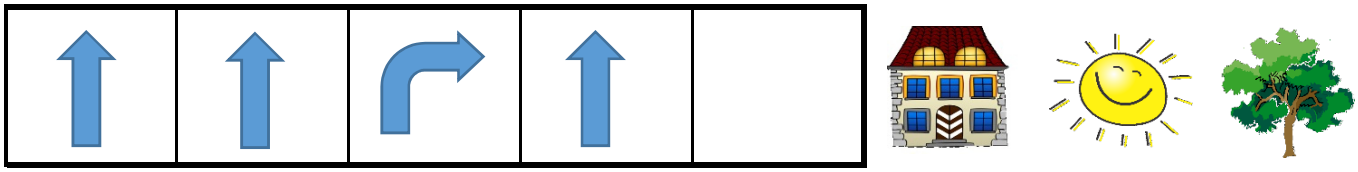

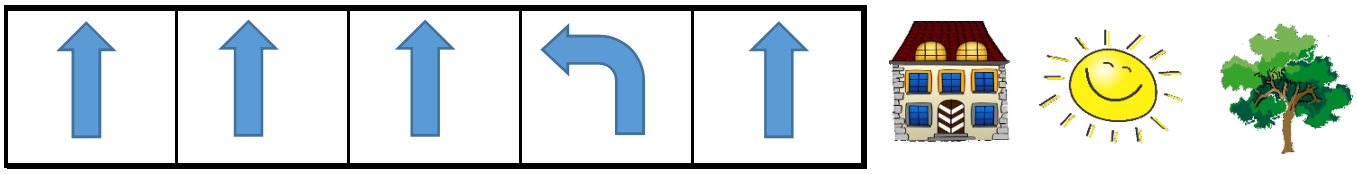

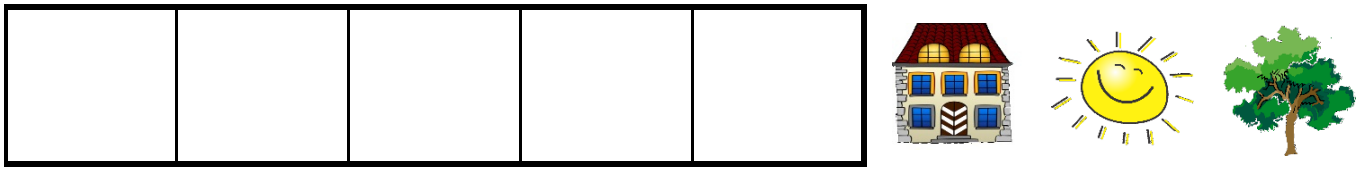

Schreibe den letzten Weg:

CC BY NC