Wo kommt der BeeBot an? - Aufgabe 2

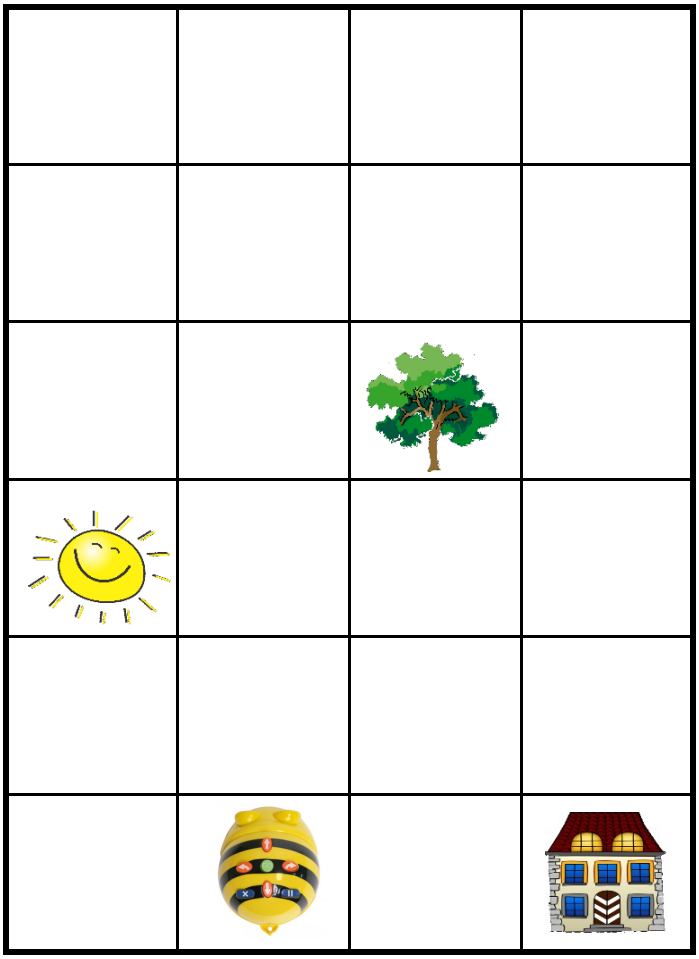

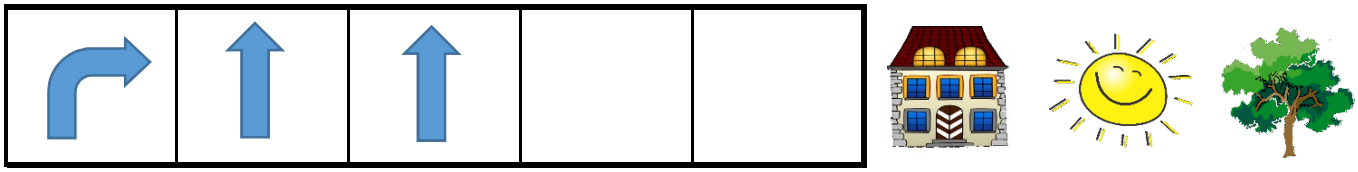

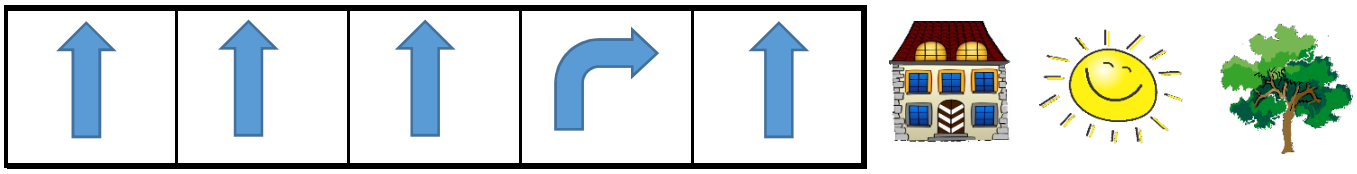

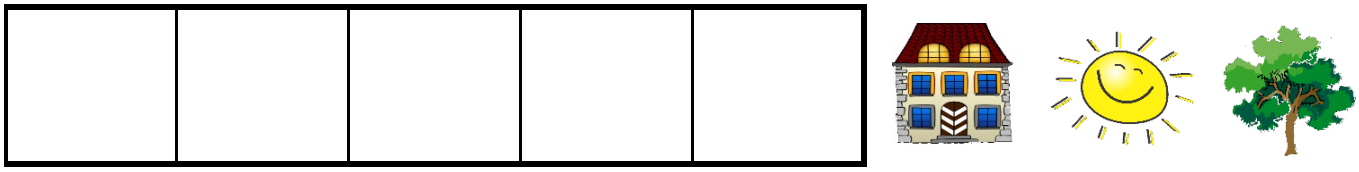

Schreibe den letzten Weg:

CC BY NC